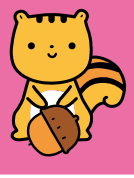

かずのひょう

おうちのかたへ

10までの数の表です。数のおけいこにお役立てください。切り離して、壁などにはっておいてもよいでしょう。

1	いち	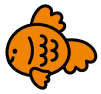
2	に	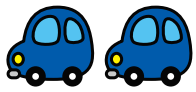
3	さん	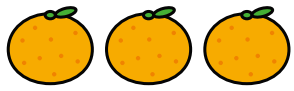
4	し（よん）	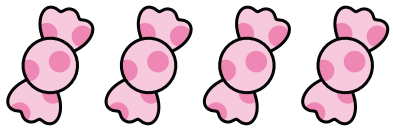
5	ご	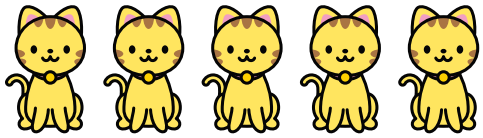
6	ろく	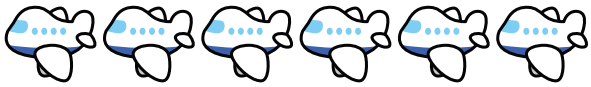
7	しち（なな）	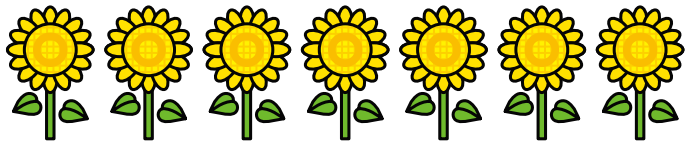
8	はち	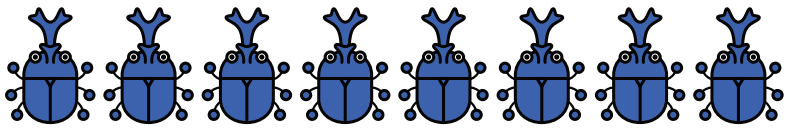
9	く（きゅう）	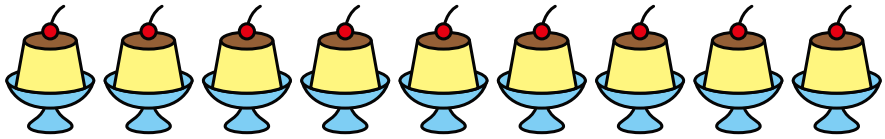
10	じゅう	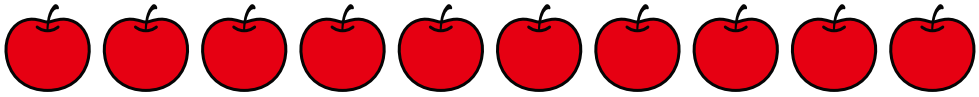

集合　なかまを　さがそう

おうちのかたへ

ここでは、指定されたものが2つあるので、それぞれ線で囲みましょう。

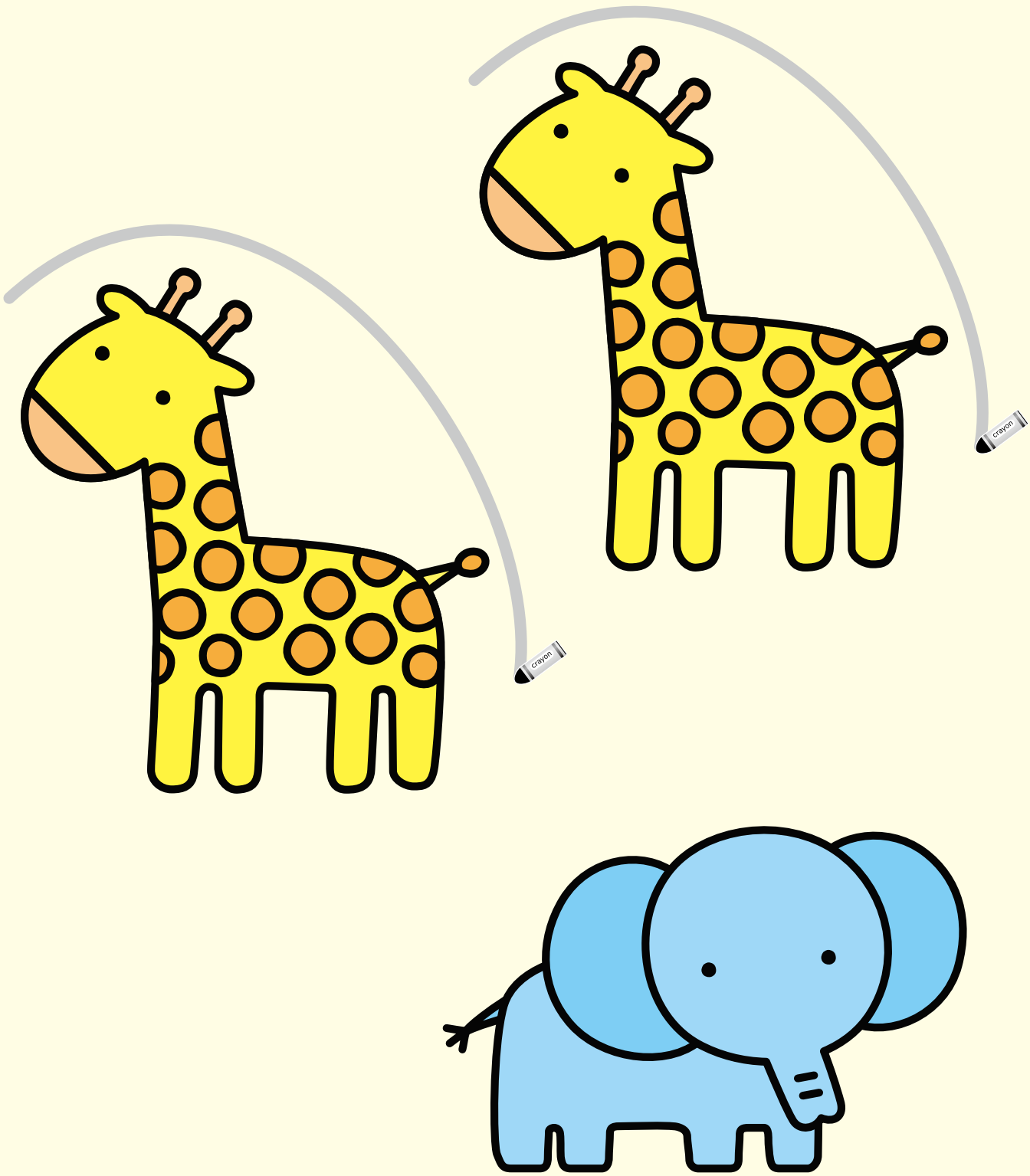

きりんを　せんで　かこみましょう。

がんばりシール

数の大小比較

おなじ　かずは　どちら

おうちのかたへ

はじめに、スタート地点にあるバナナの数をかぞえて、バナナが何本のところを通って進めばよいのかを確認させましょう。

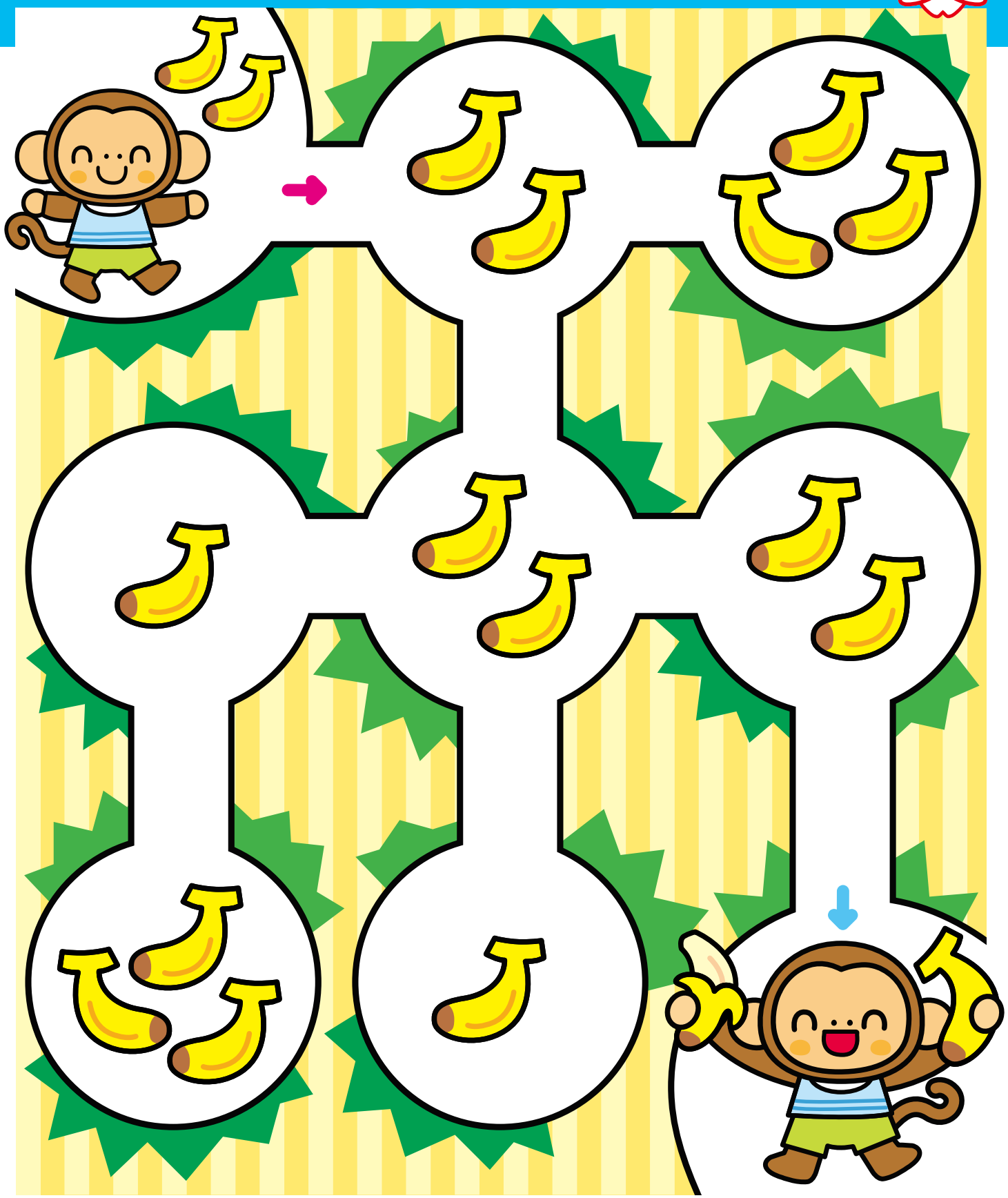

バナナの　かずが　スタートと　おなじ　ところを
とおって、➡から　➡まで　すすみましょう。

がんばりシール

数字　すうじを　かこう

3までの数と数字のまとめのおけいこです。

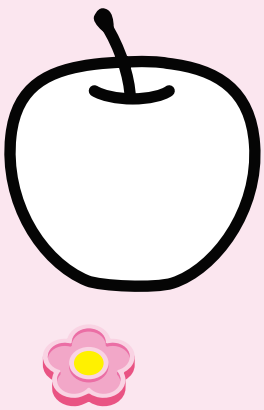

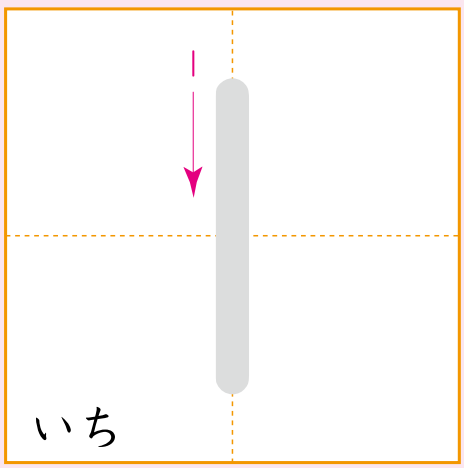

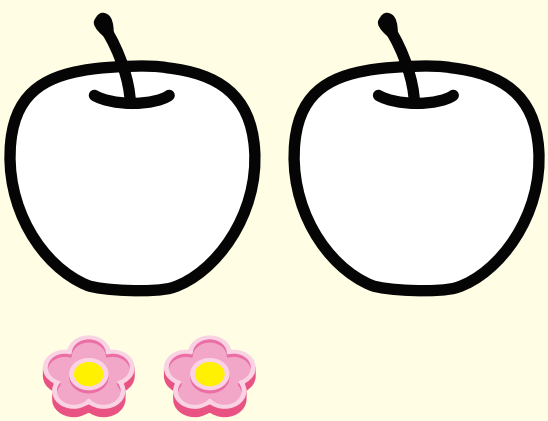

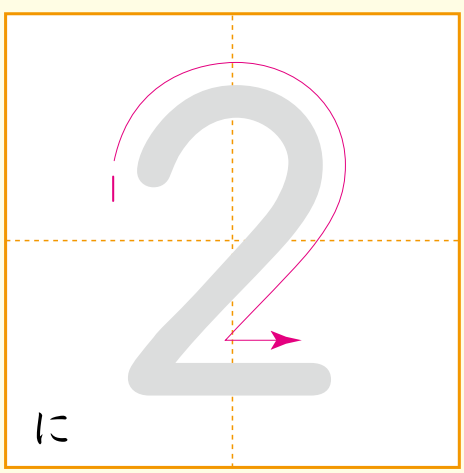

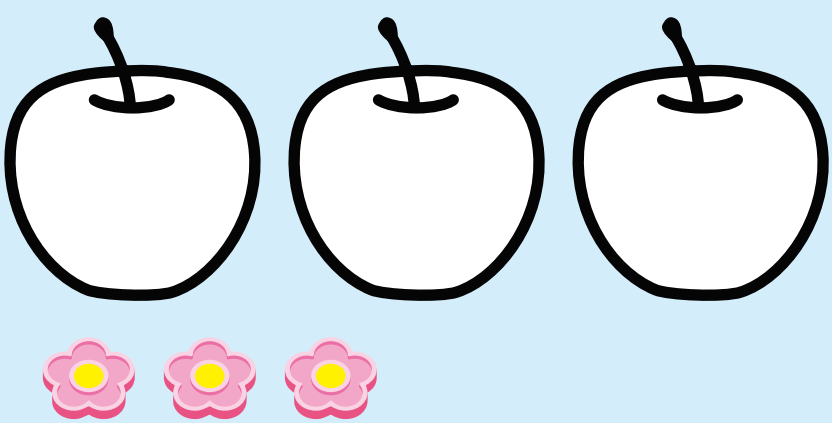

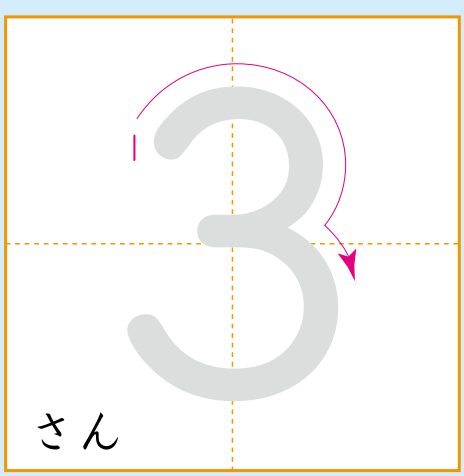

りんごに　いろを　ぬりましょう。
すうじを　なぞりましょう。

がんばりシール

かずに　あう　すうじは　どれ

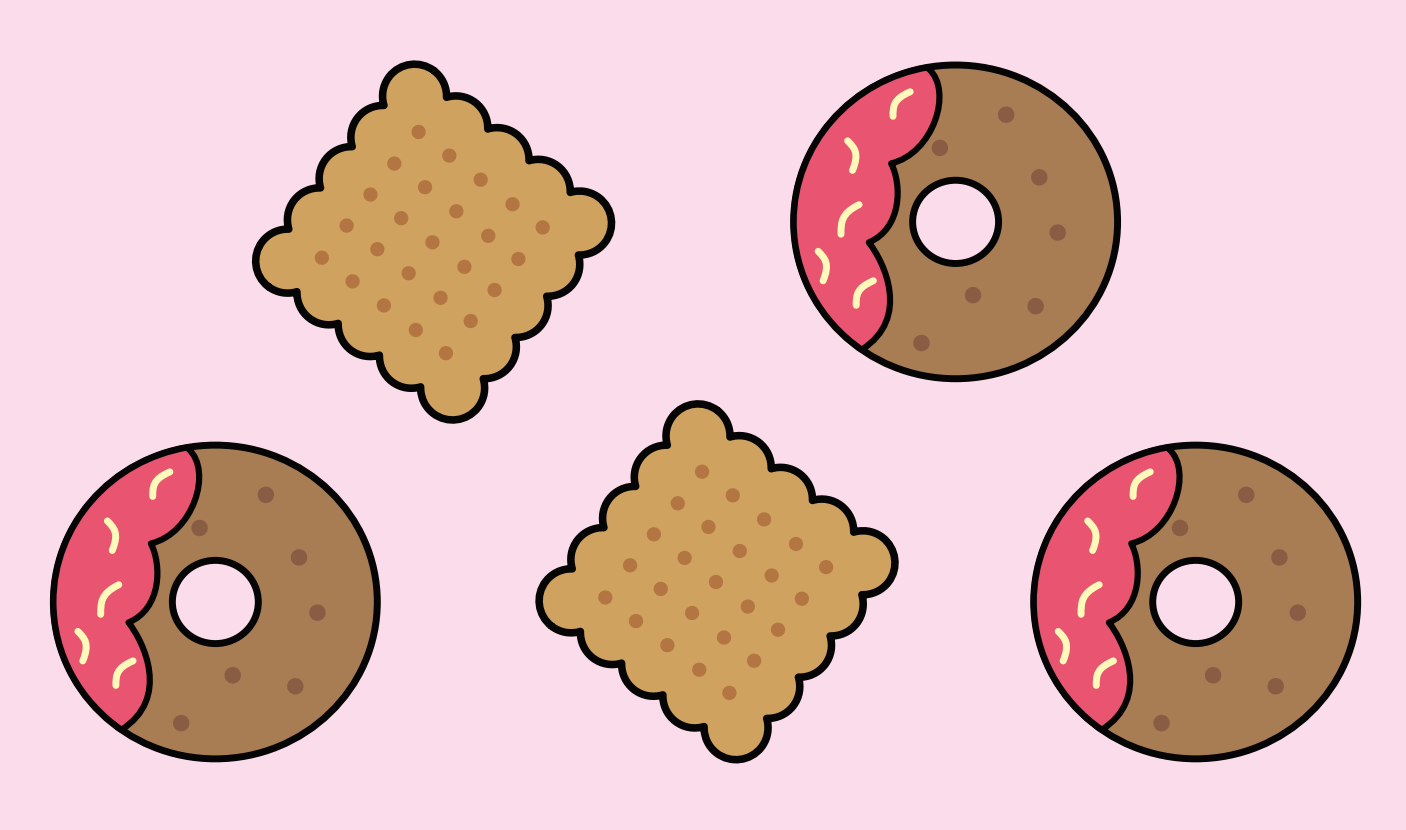

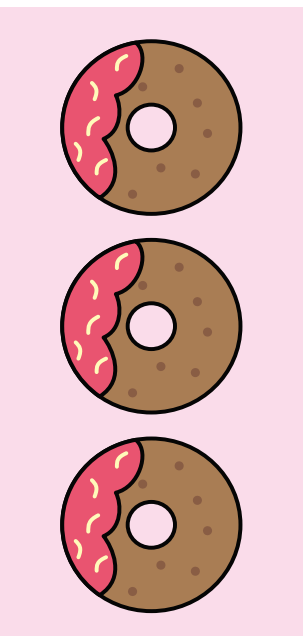

ドーナツの　かずに　あう　すうじは
どれでしょう。●と　●を　せんで　つなぎましょう。

がんばりシール

●

● 2 に

● 3 さん

● 1 いち